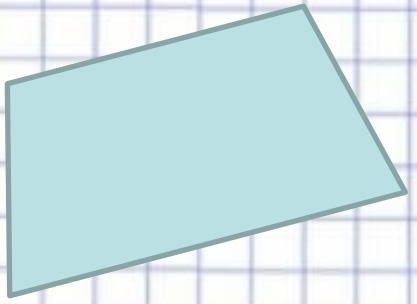
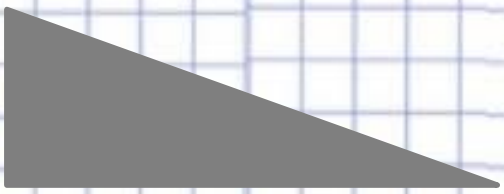
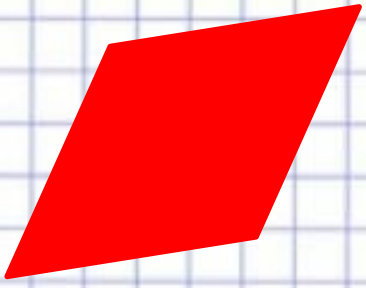

Урок в 1 «В» классе.

Образовательная программа «Школа России»

Тема: «Многоугольники»

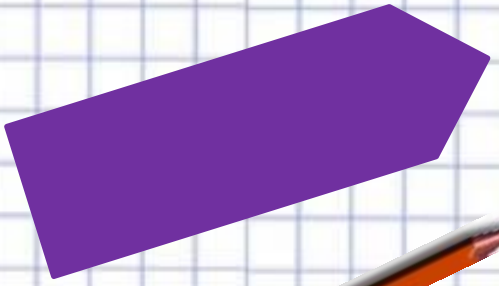
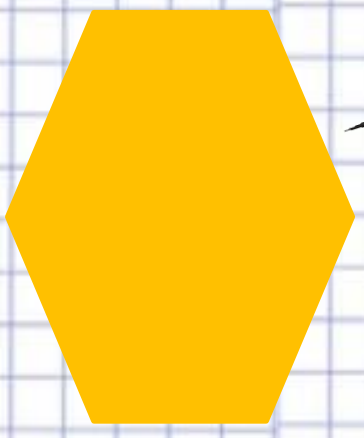
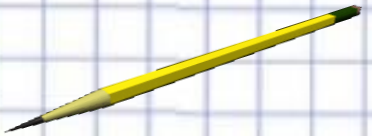
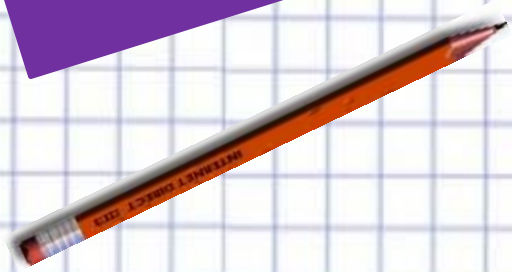

Выполнил: Кашицына И.Ф.,
учитель начальных классов,
МБОУ «Средняя школа № 5»,
I квалификационная категория
г. Когалым

У нашей кошки пять котят,
В лукошке рядышком сидят.
А у соседской кошки - три!
Такие милые, смотри!
Помогите сосчитать,
Сколько будет три и пять?

8

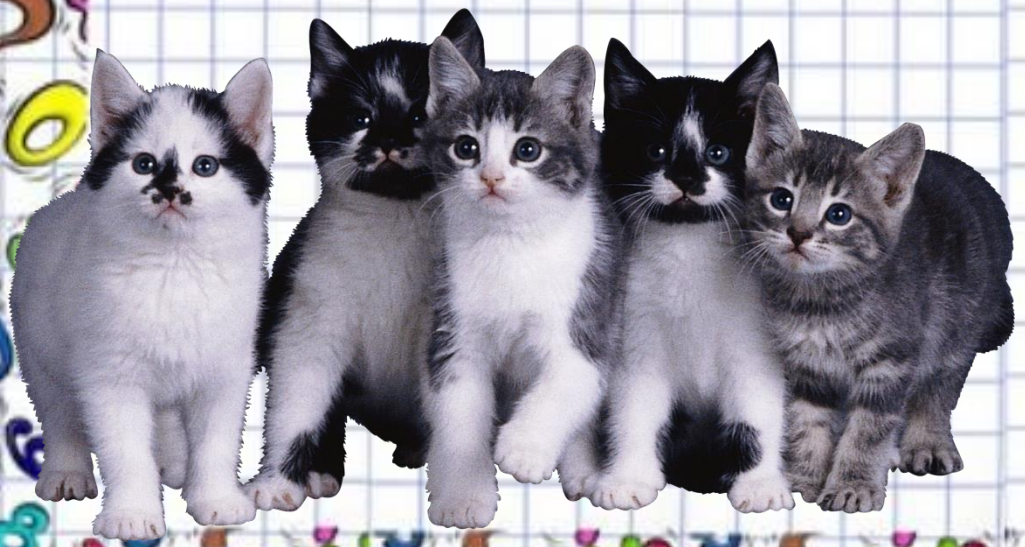

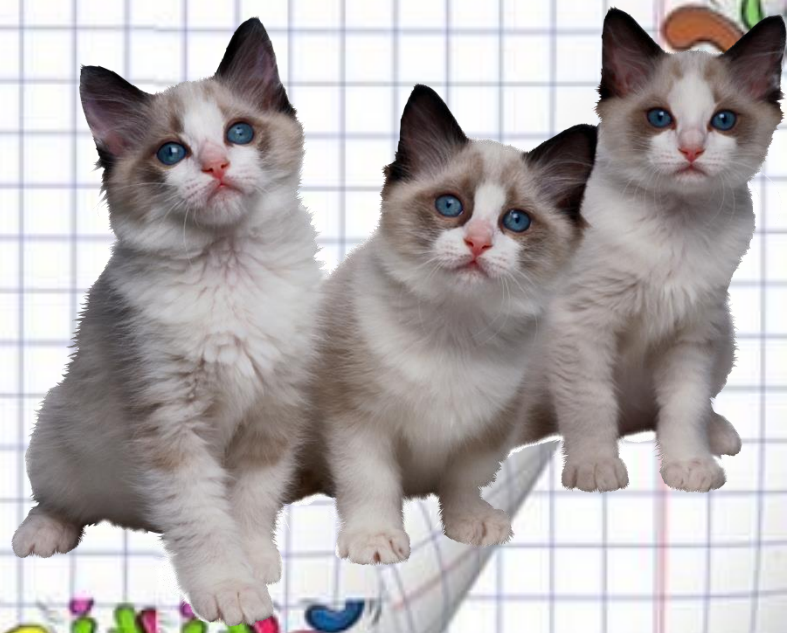

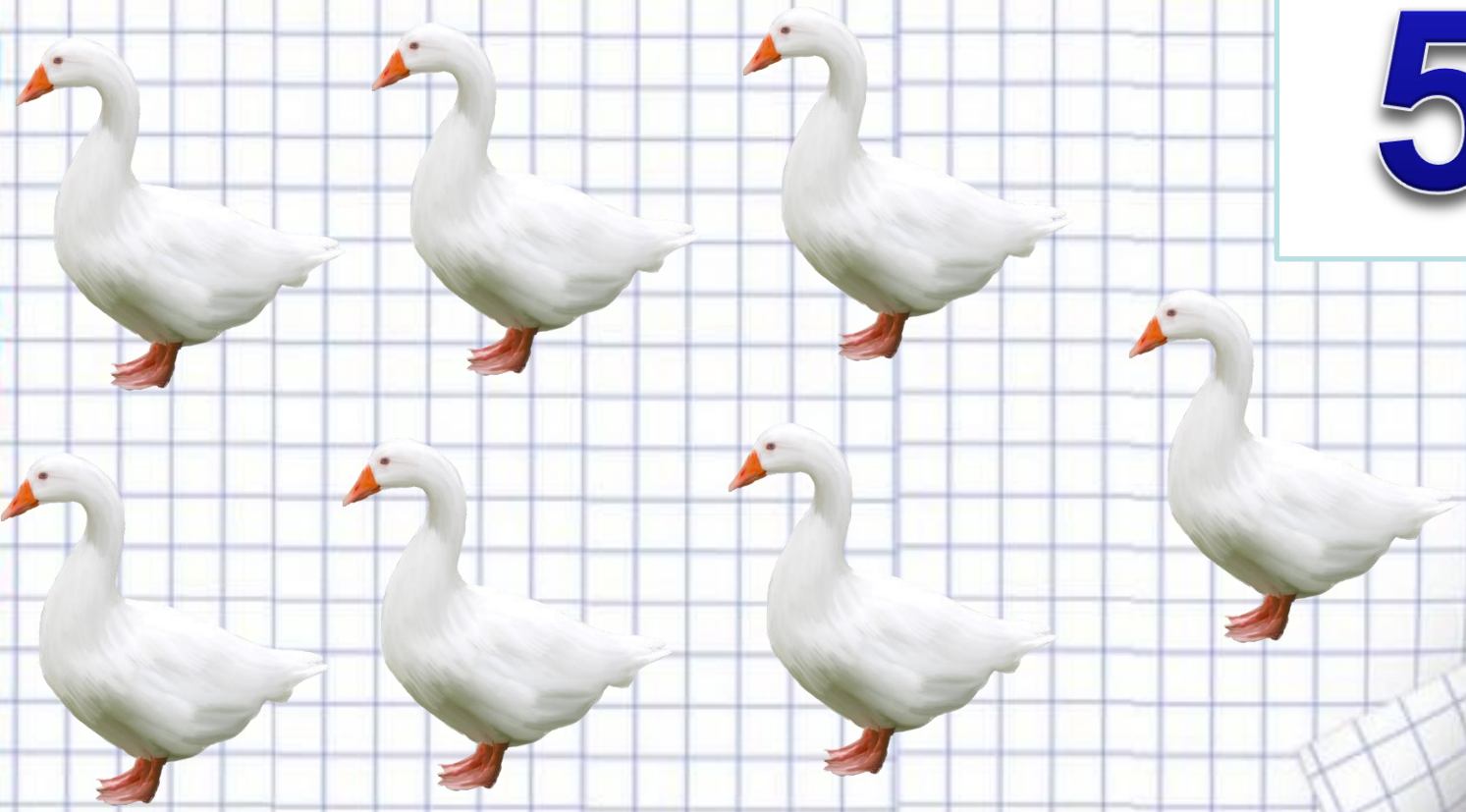

Семь гусей пустились в путь.
Два решили отдохнуть.
Сколько их под облаками?
Сосчитайте, дети, сами.

5

На блюдце у Андрюши
Четыре жёлтых груши.
Есть мальчик захотел,
Одну он грушу съел.
Теперь считайте груши
На блюдце у Андрюши.

3

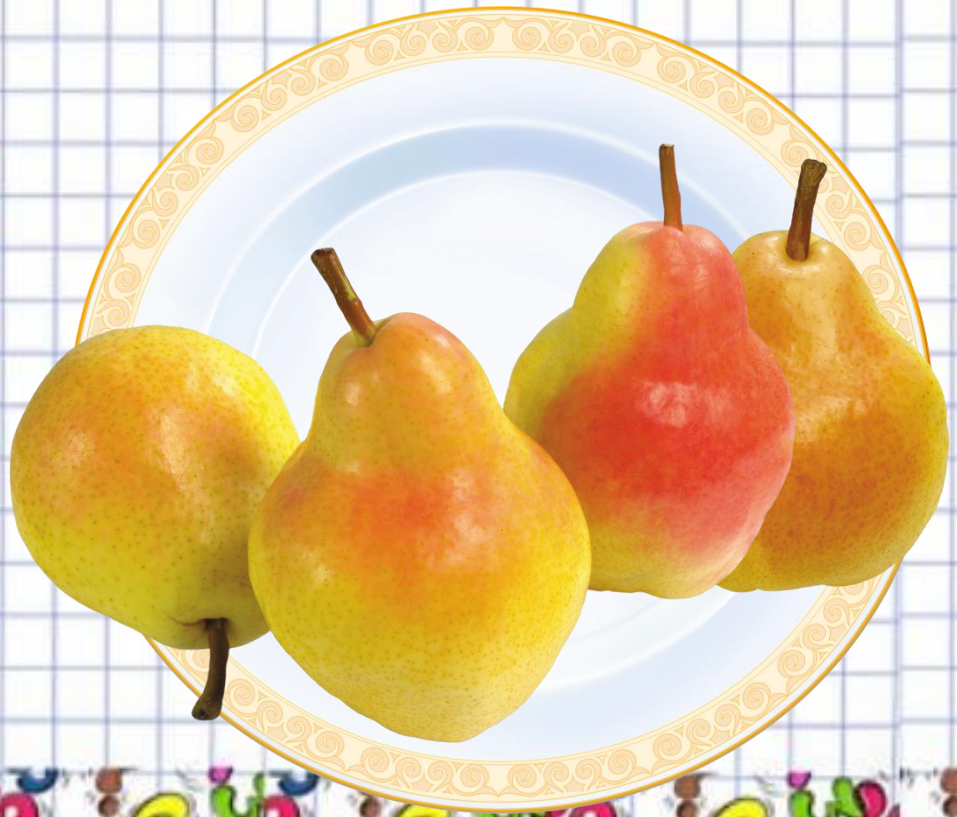

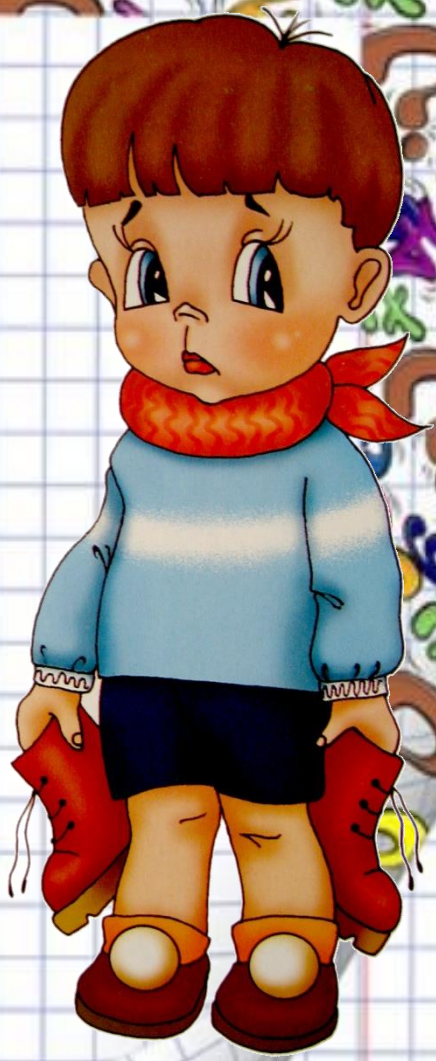

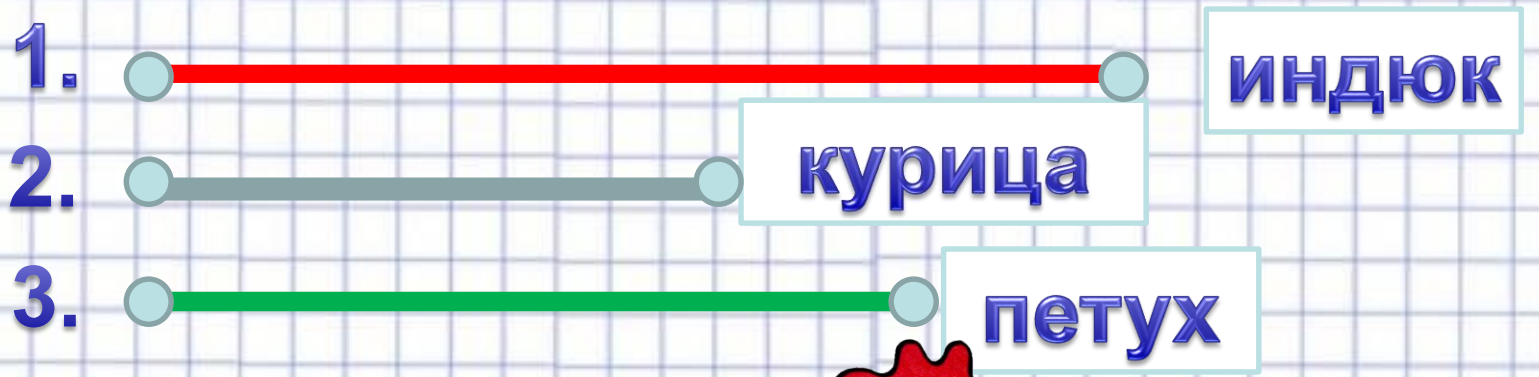

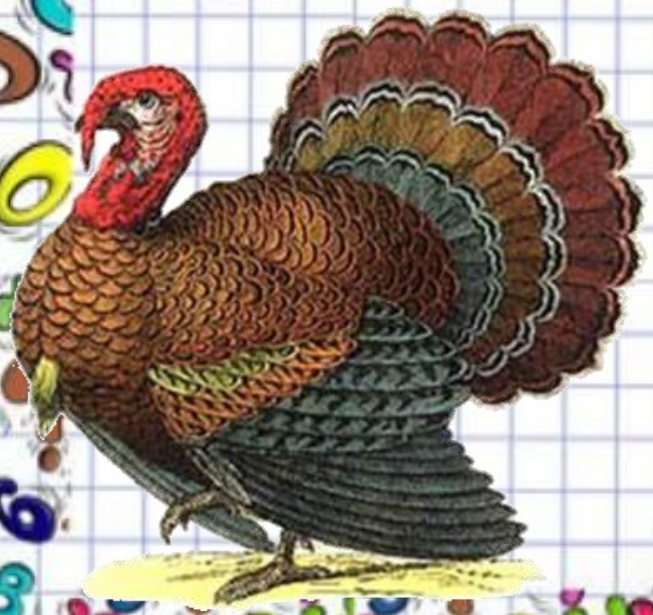

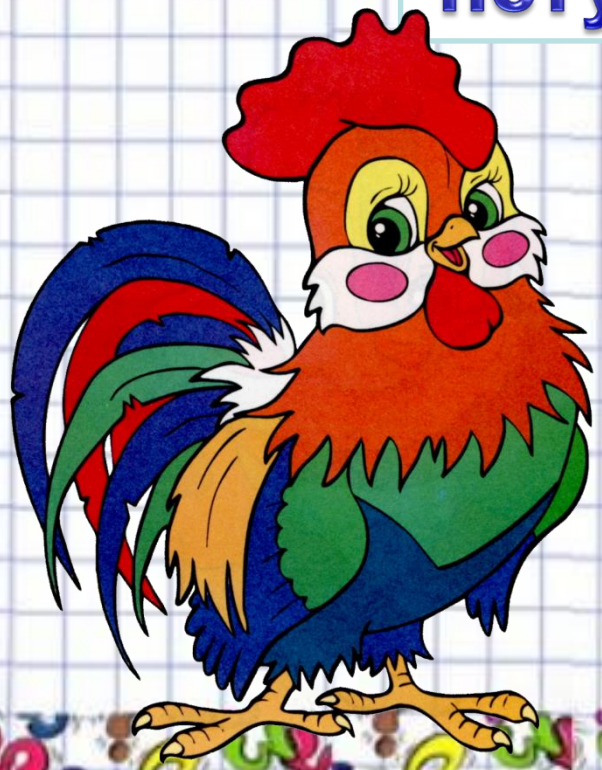

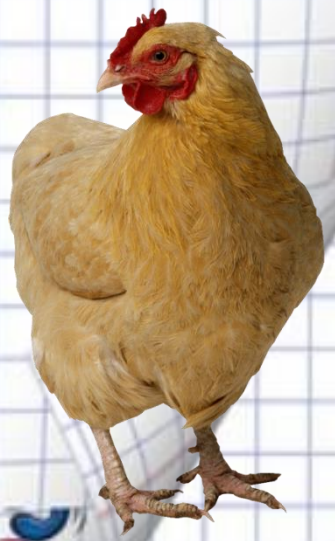

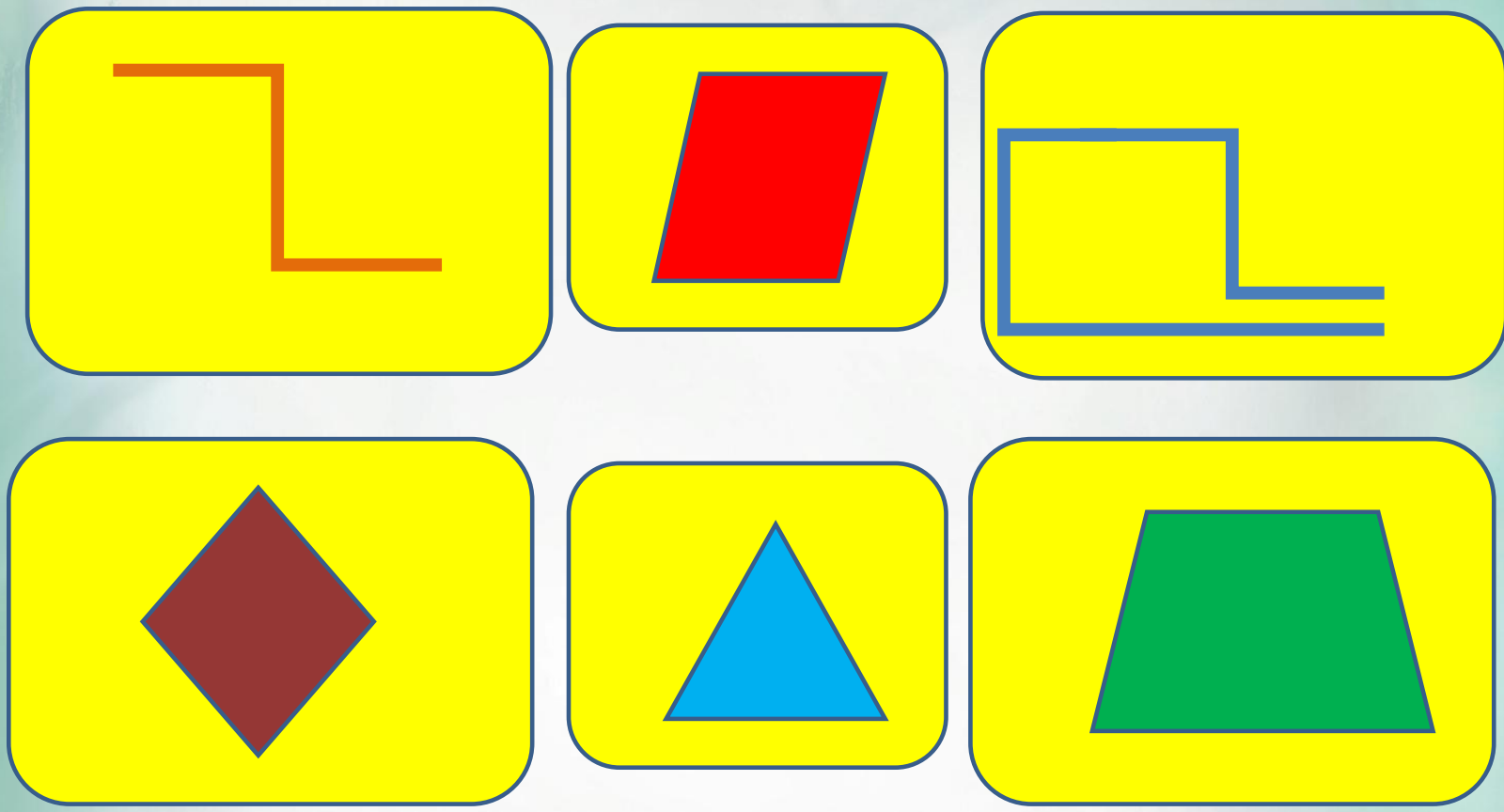

Индюк тяжелее петуха, а петух тяжелее курицы. Какой из отрезков изображает массу петуха, а какой массу курицы?

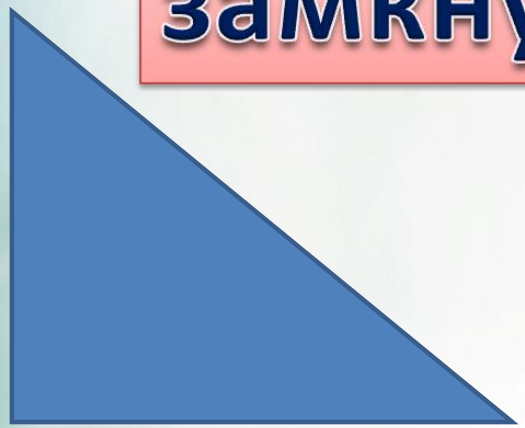

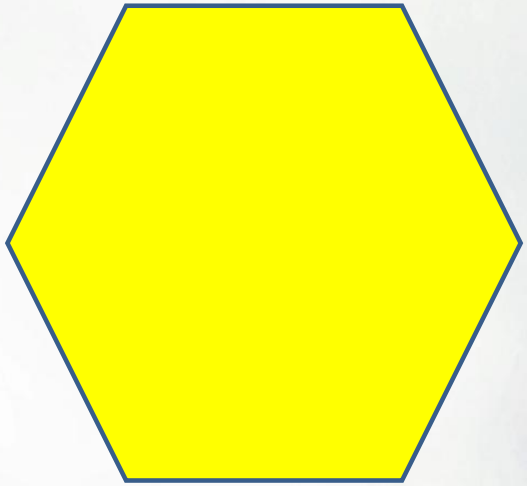

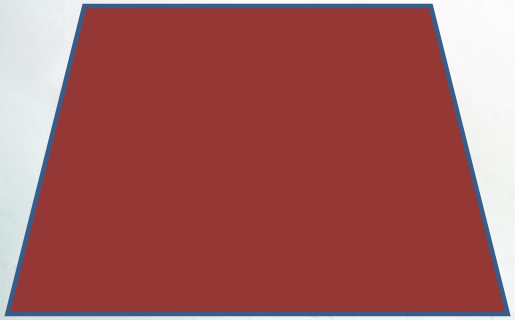

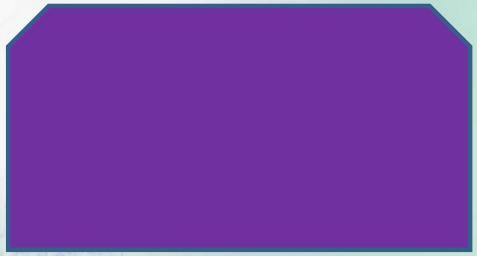

Что изображено на рисунке? На какие две группы их можно разделить?

многоугольники

замкнутые ломаные

Сказка про треугольник и квадрат

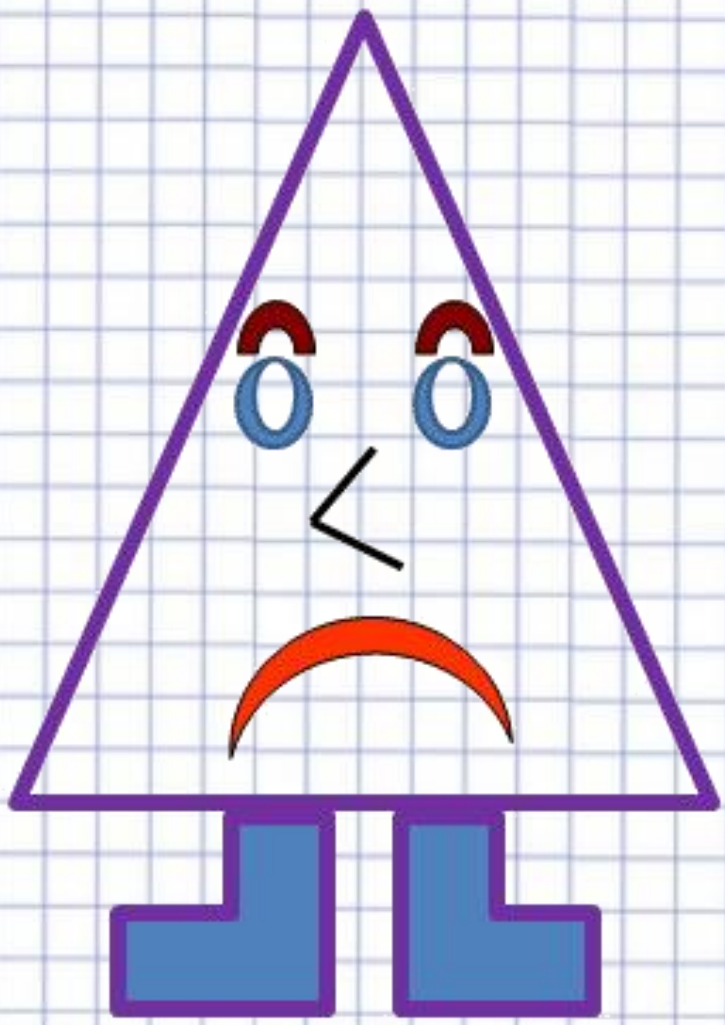

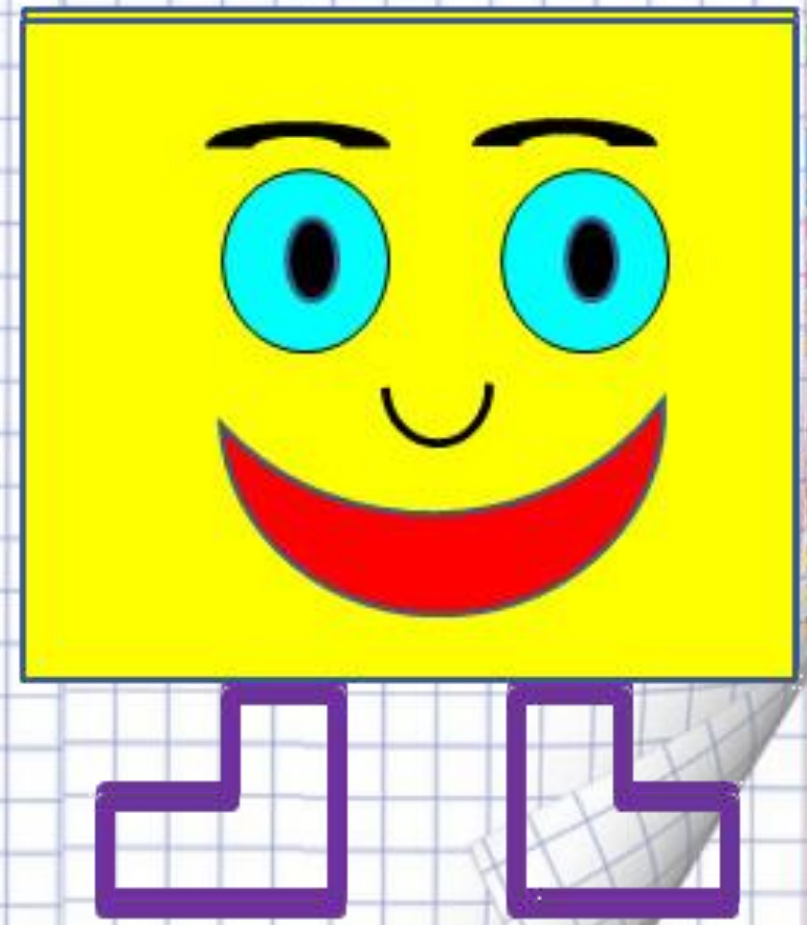

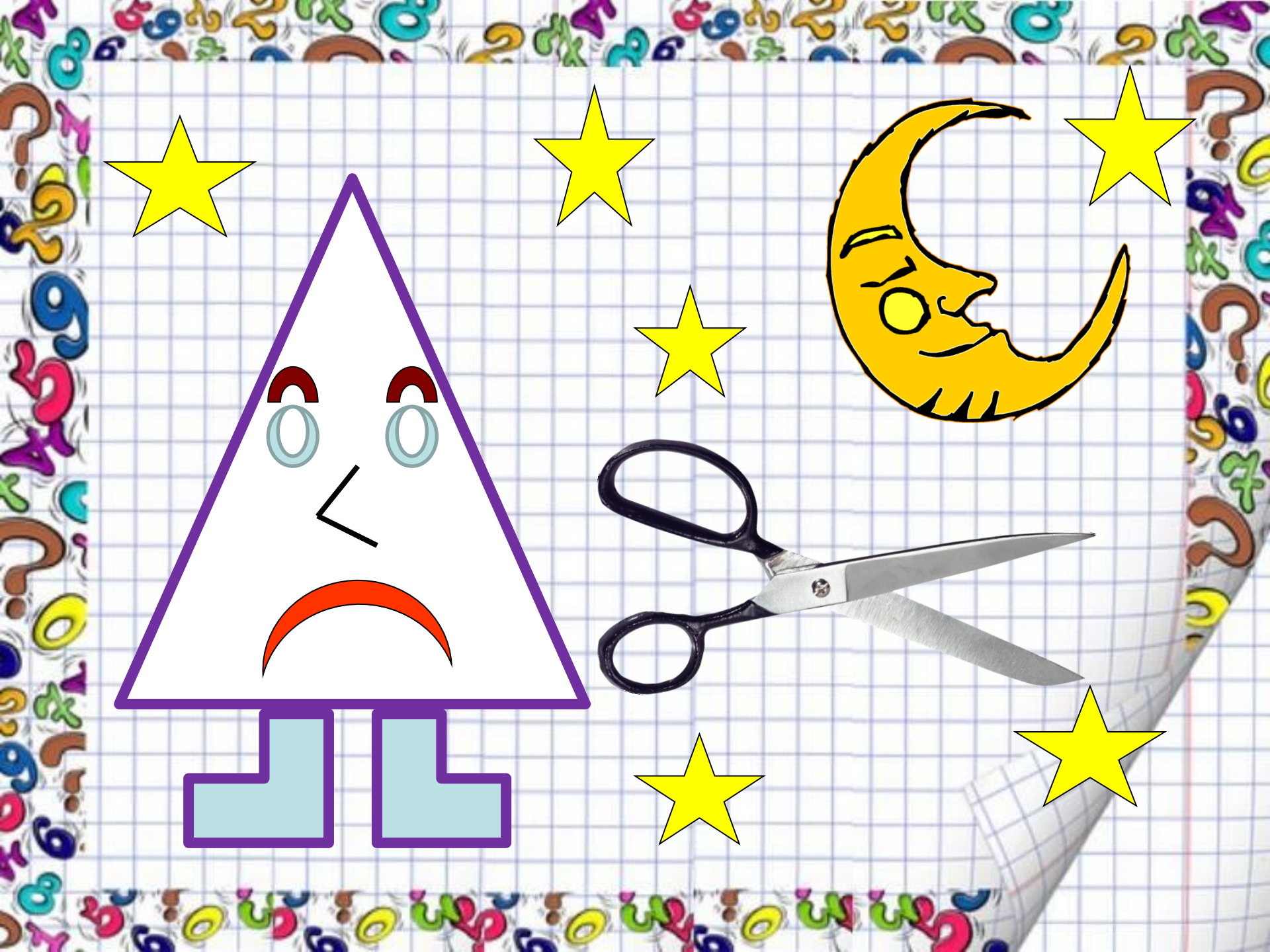

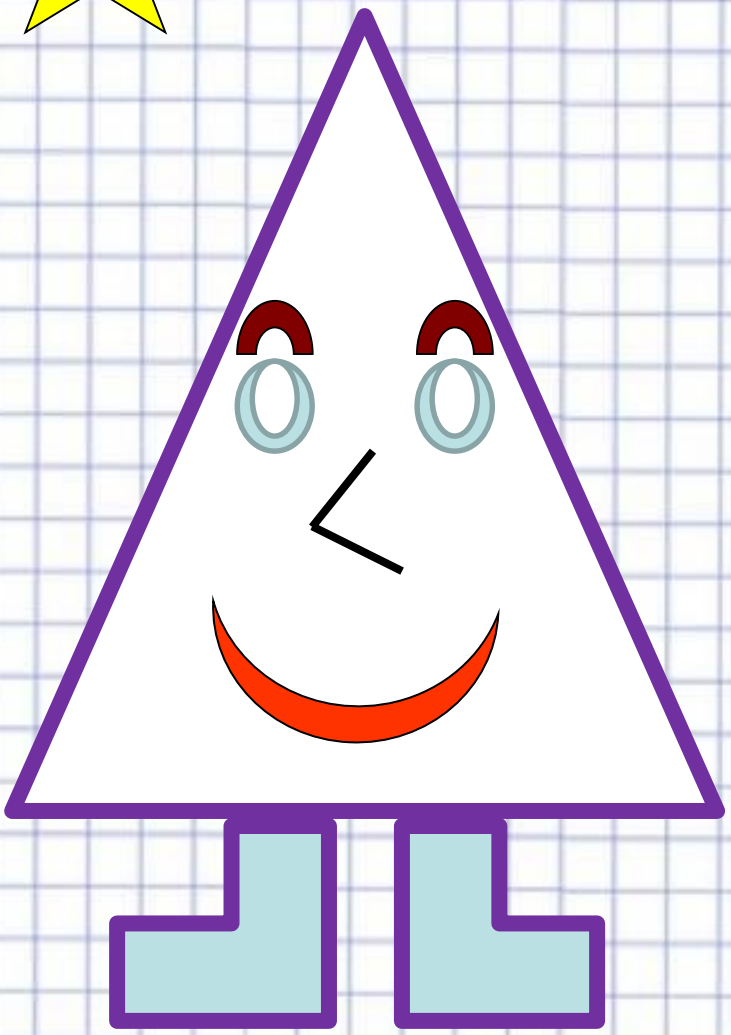

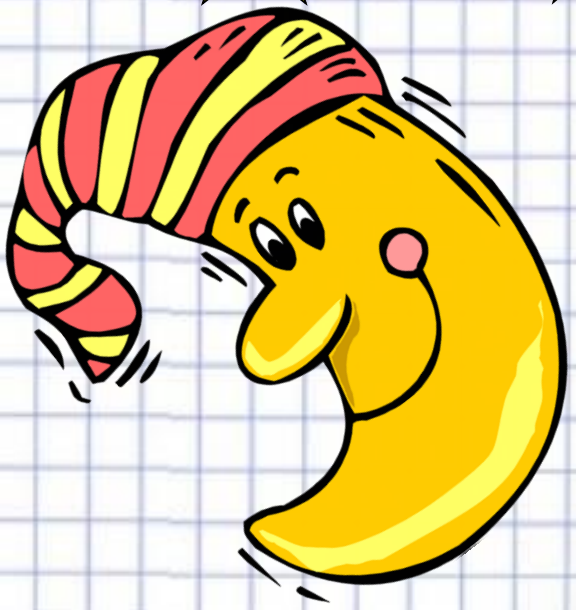

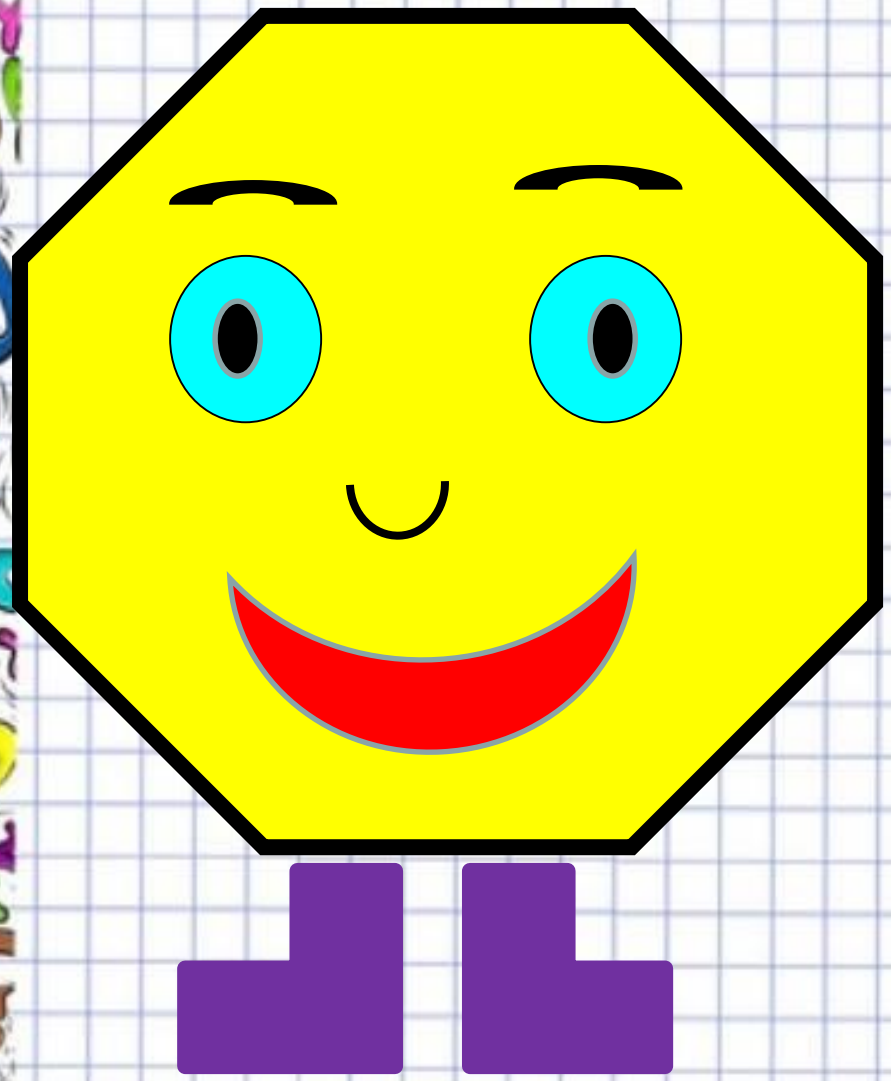

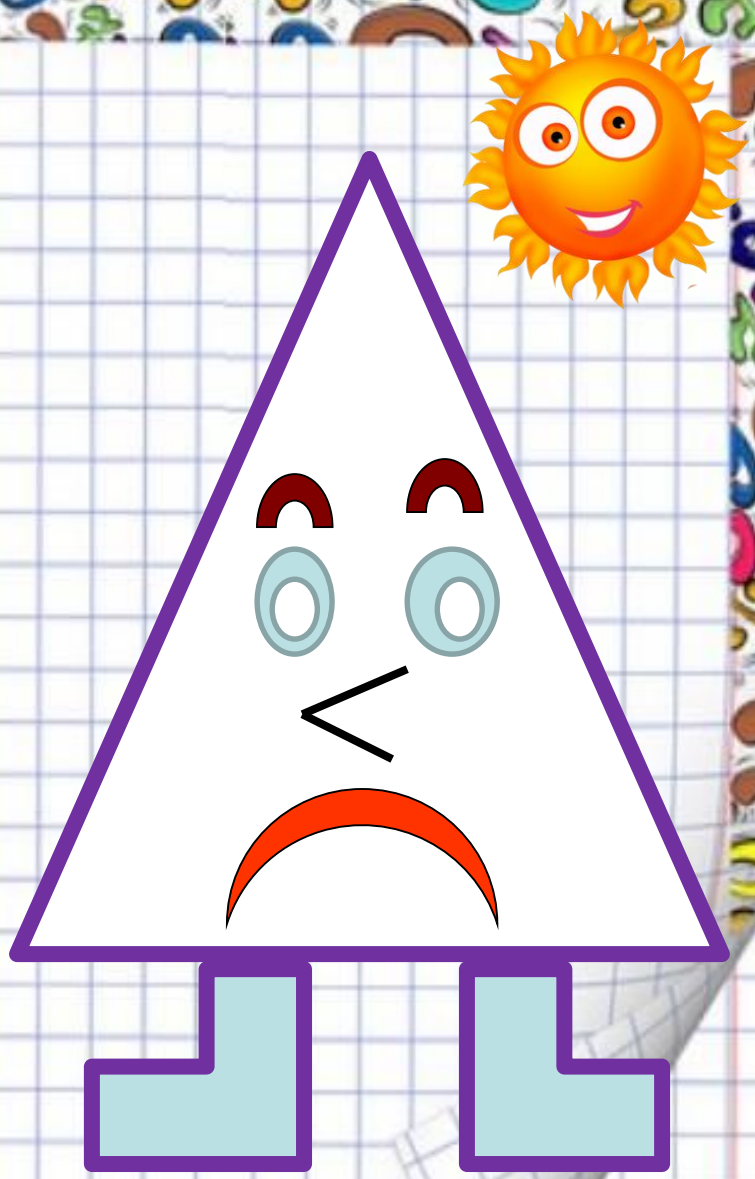

Сосчитай стороны и вершины многоугольника.

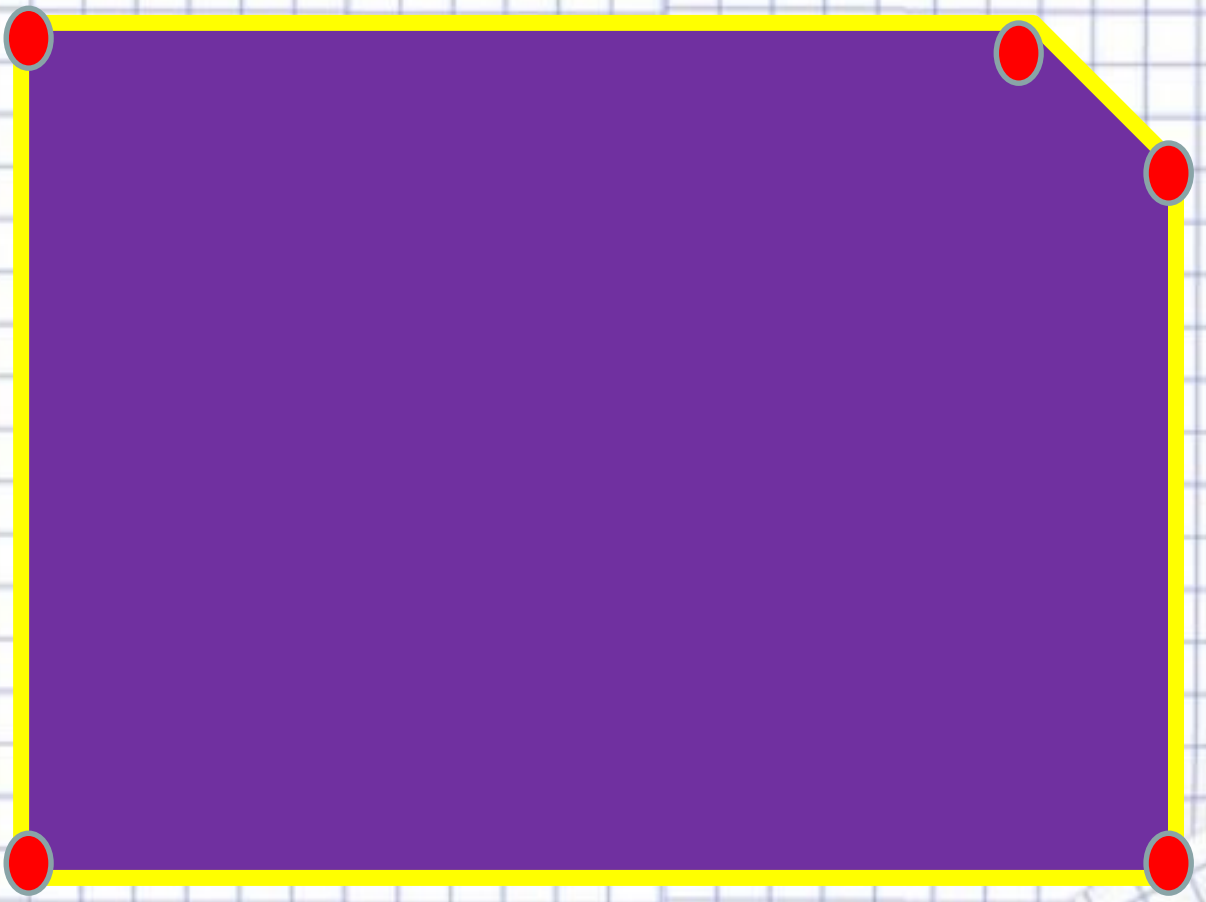

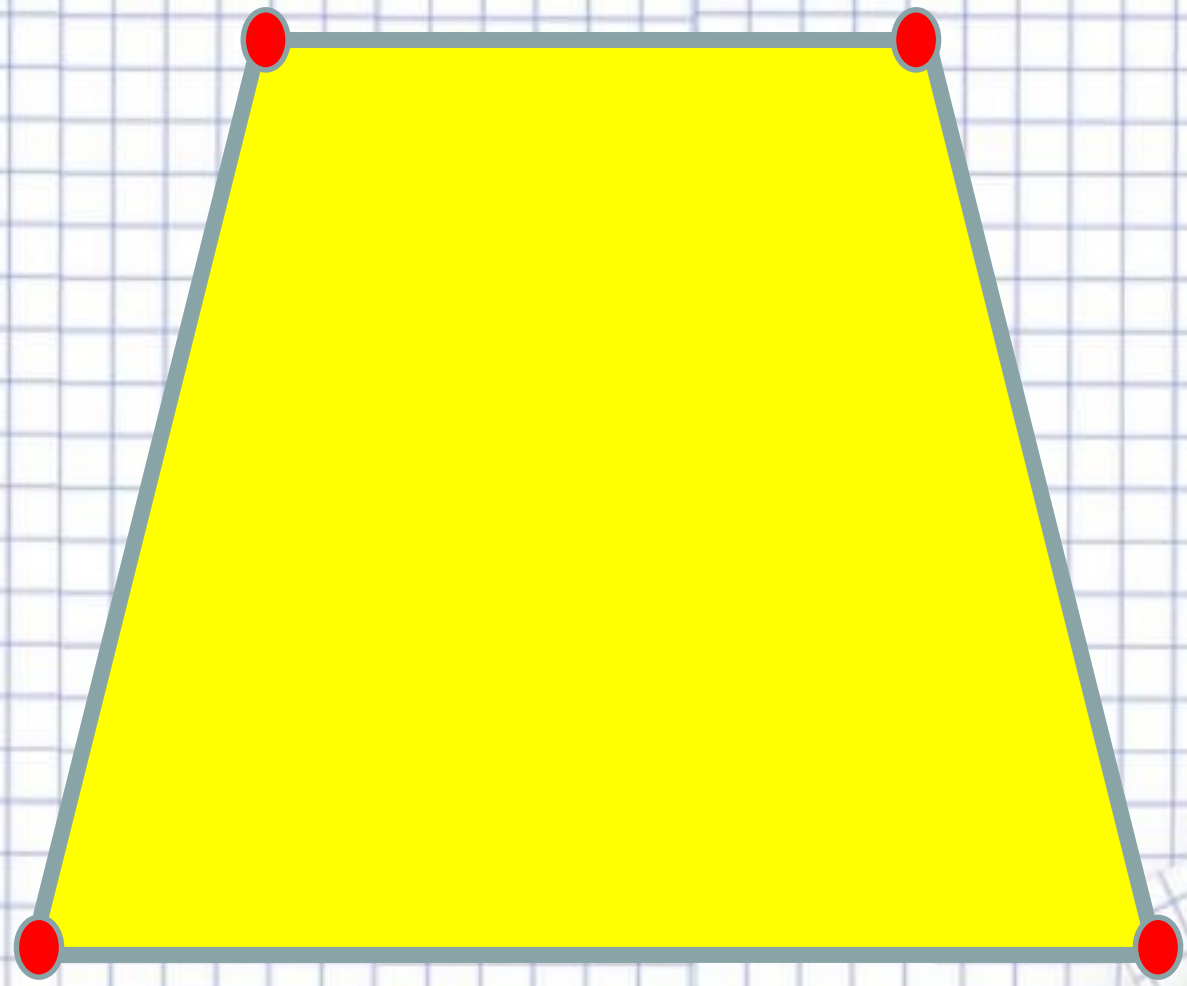

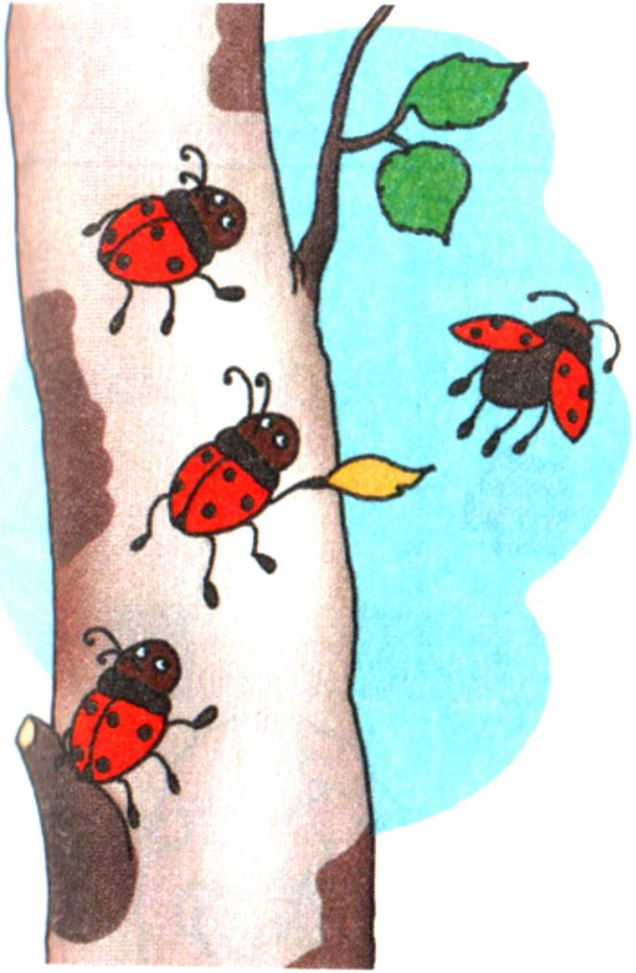

5 − 2

5 − 1

4 − 2

4 − 1

3 + 1

3 + 2

2 + 2

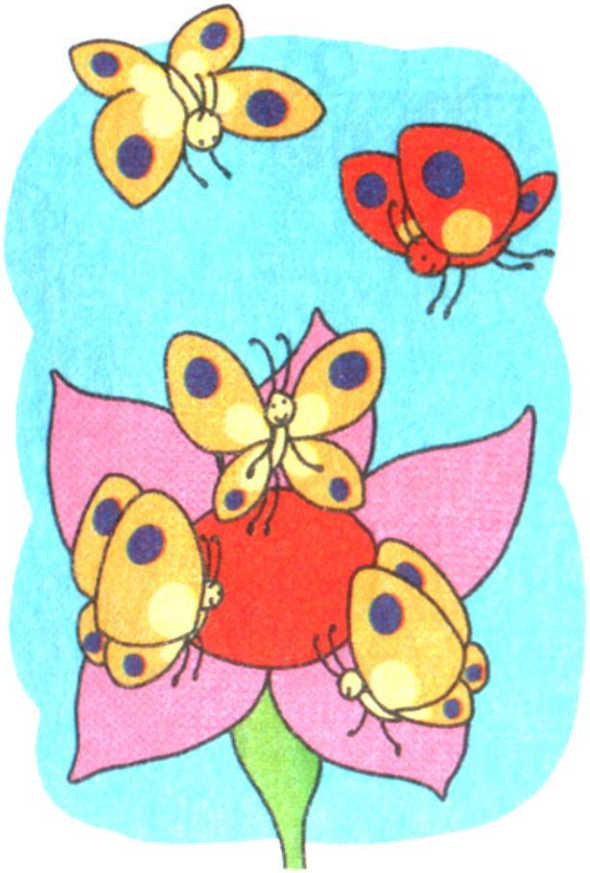

Определи, какие схема и запись подходят к рисунку слева, а какие к рисунку справа.

Нарисуй в каждой строке столько фигур, сколько указано цифрой.

5 ○

4 ◇

3 △

5 ○ ○ ○ ○ ○

4 ◇ ◇ ◇ ◇

3 △ △ △

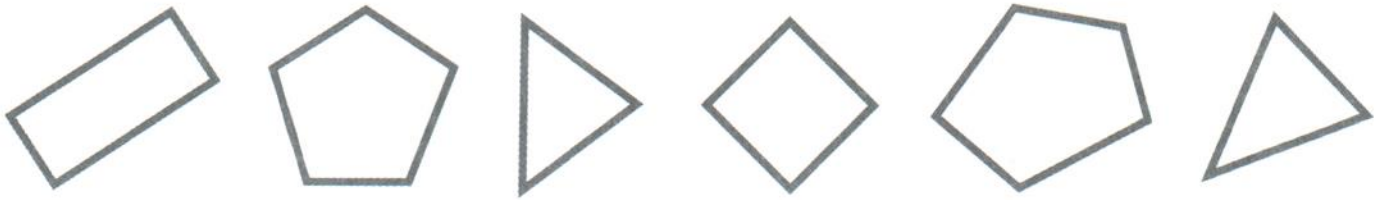

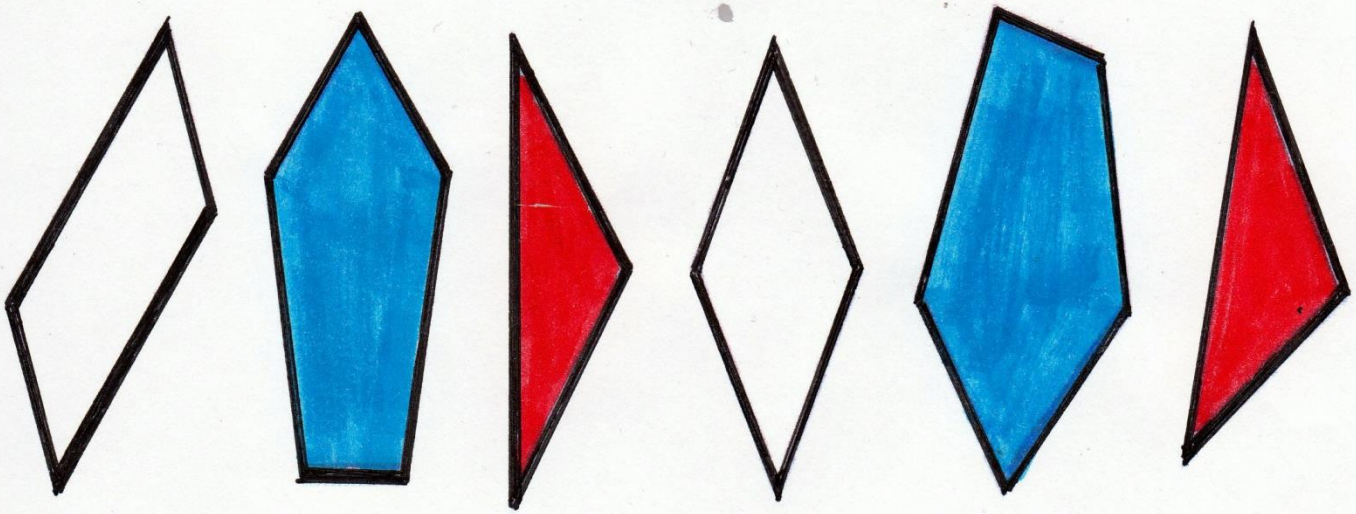

- Раскрась все пятиугольники синим цветом, а все треугольники красным.

Молодцы ребята!!!
Спасибо за работу!

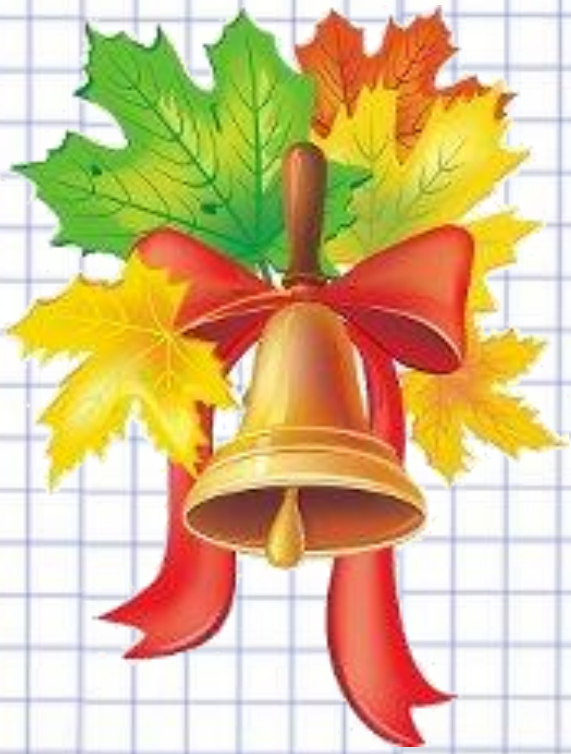